Brackeler Schachlehrgang

Christian Goldschmidt, Azizollah Sohrabi

1. Teil: Bauerndiplom

Dieses Übungsheft gehört:

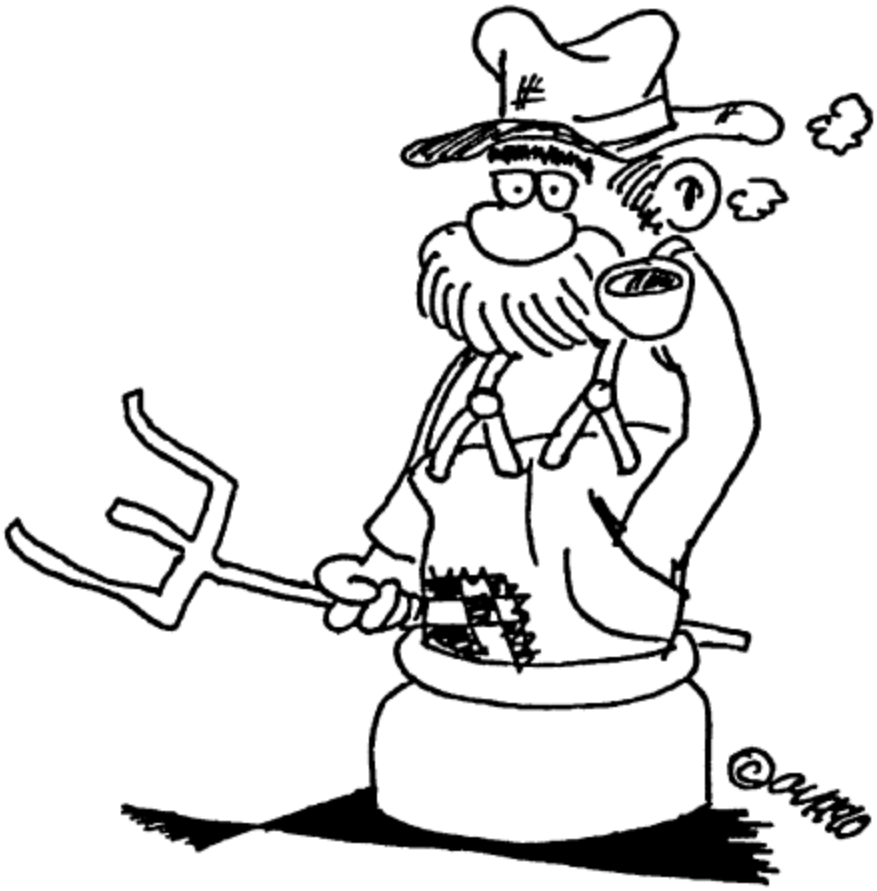

Empfohlen von der
STIFTUNG DEUTSCHES SCHULSCHACH

Das Schachbrett

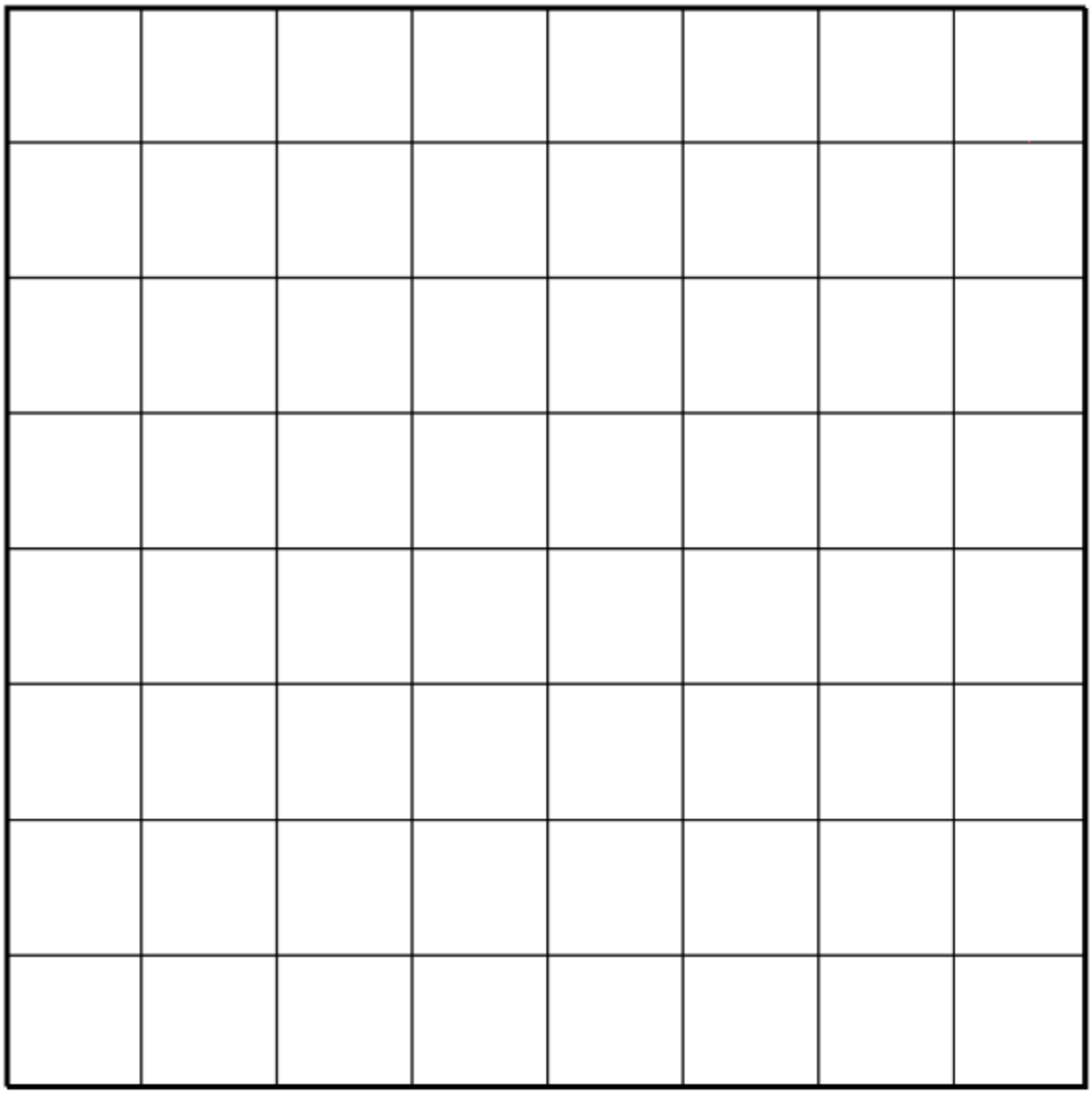

Vervollständige das Schachbrett:

- Schraffiere die schwarzen Felder.
- Schreibe die Buchstaben und Zahlen an das Brett.
- Zeichne die Figuren ein, so wie sie am Anfang stehen müssen.

♔ - König ♕ - Dame ♘ - Springer
♗ - Läufer ♖ - Turm ♙ - Bauer

Die Aufstellung

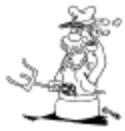

Was ist falsch?

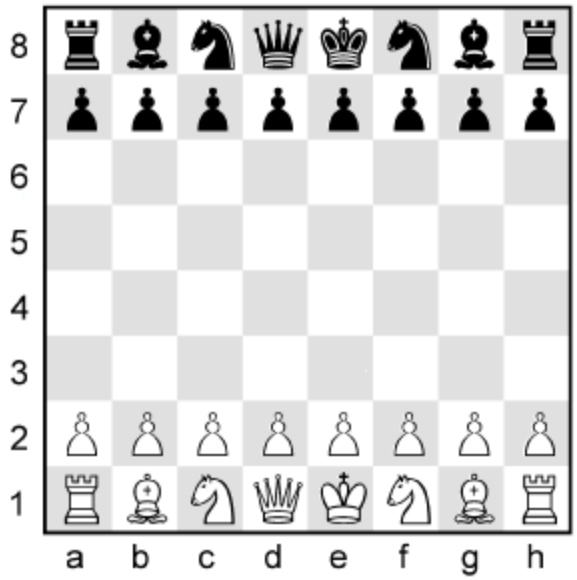

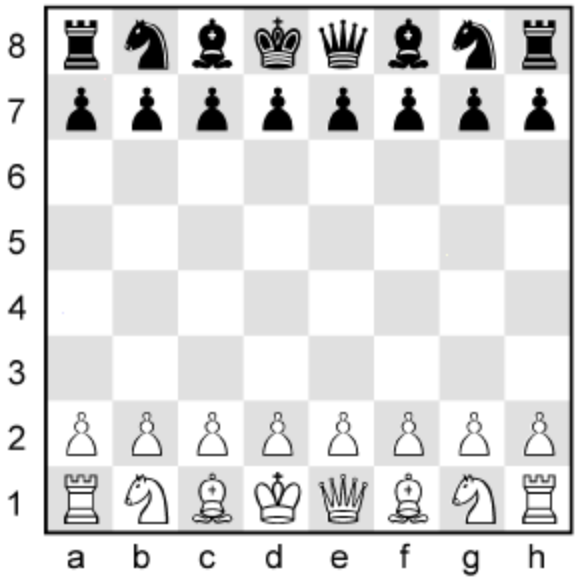

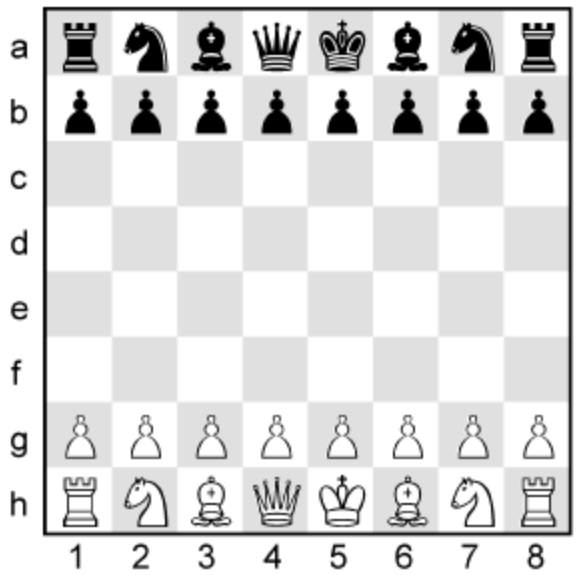

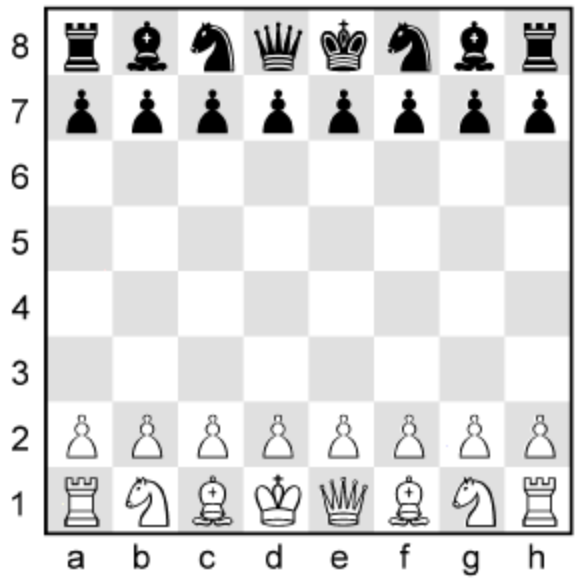

Finde die Fehler in den Aufstellungen.

Die Figuren

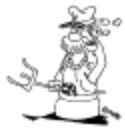

Auf dieser Seite kannst du noch mal nachlesen, wie die Figuren ziehen dürfen.

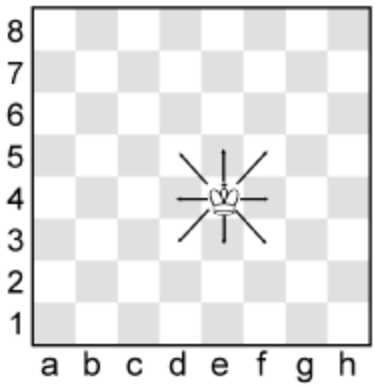

Der König darf ein Feld weit in jede Richtung ziehen. Achtung! Er darf nicht auf Felder, die vom Gegner bedroht werden.

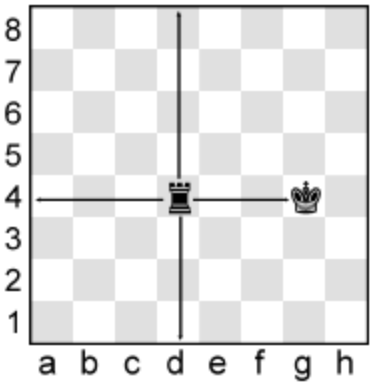

Der Turm darf waagerecht und senkrecht ziehen, so weit wie er will. Er darf allerdings nicht über andere Figuren springen.

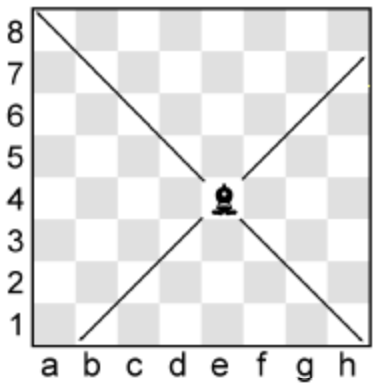

Der Läufer darf schräg (man sagt auch diagonal) ziehen. Auch er darf nicht springen.

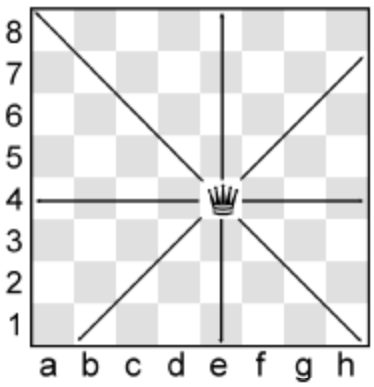

Die Dame ist die stärkste Figur. Sie vereint die Möglichkeiten von Turm und Läufer. Sie darf also in alle Richtungen ziehen, so weit wie sie will.

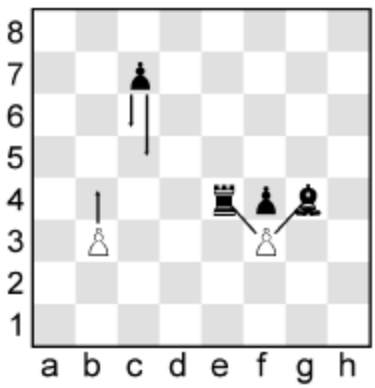

Der Bauer ist der Schwächste von allen, weil er normalerweise nur ein Feld nach vorne ziehen kann. Wenn er noch nie gezogen hat, darf jeder Bauer allerdings einmal zwei Felder weit vorziehen. Das nennt man Doppelschritt. Der Bauer schlägt anders als er zieht, nämlich schräg. Ein Bauer, der auf der anderen Seite ankommt, darf sich in eine beliebige Spielfigur verwandeln, allerdings nicht in den König.
Die sogenannte En-Passant-Regel wird später erklärt.

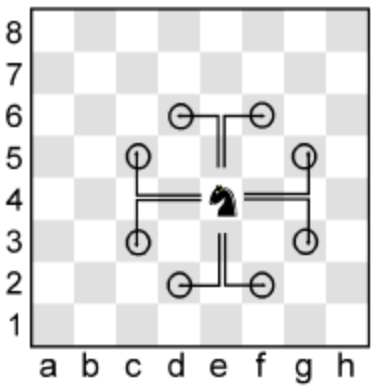

Der Springer zieht nicht auf geraden Linien wie die anderen Figuren. Für die Gangart des Springers merkst du dir am einfachsten den Buchstaben "L": Zwei Felder in eine Richtung und dann ein Feld "abknicken".
Der Springer darf als Einziger andere Figuren überspringen.

Der König

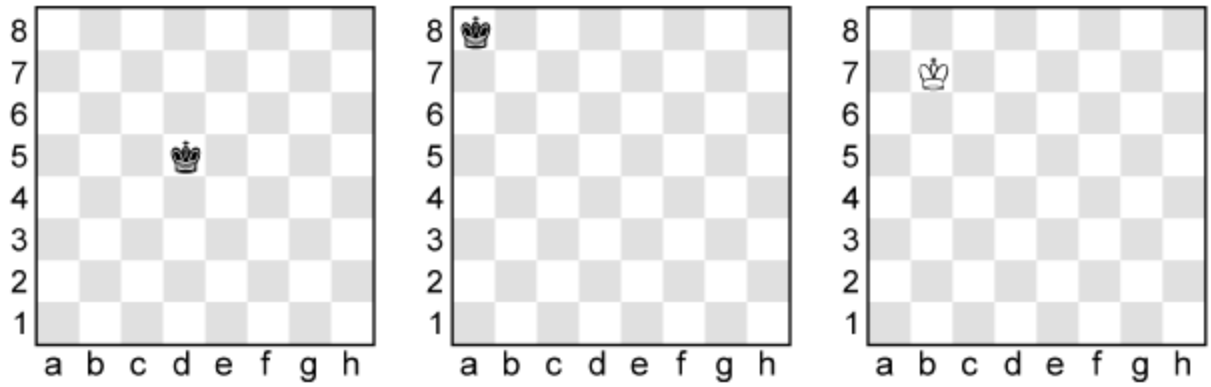

Markiere die Reihe und die Linie, auf der der König steht.

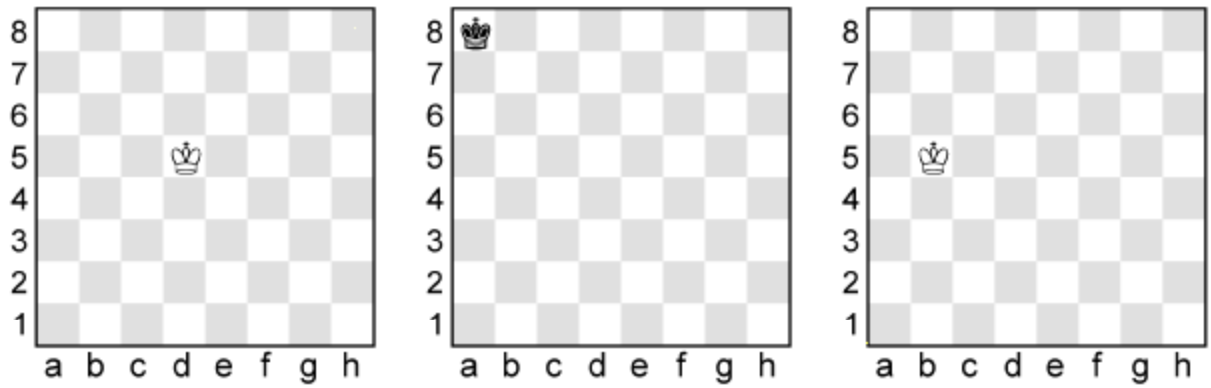

Markiere die Diagonalen, auf denen der König steht.

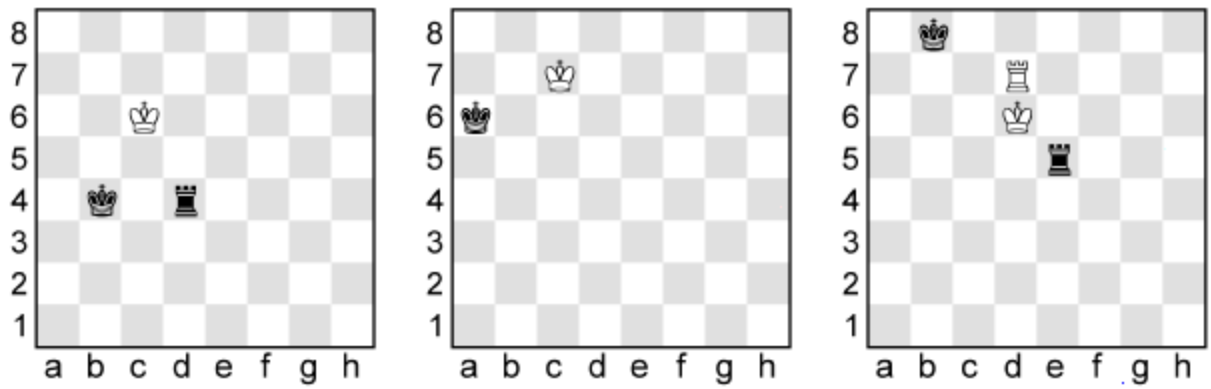

Auf welche Felder darf der weiße König nicht ziehen?
Markiere sie mit einem Kreuz.

Der König

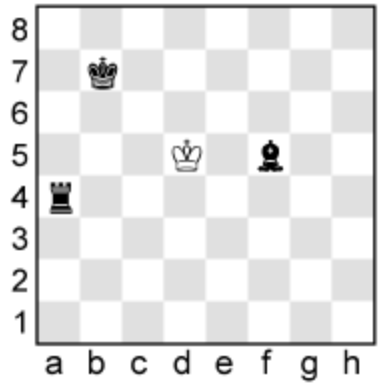
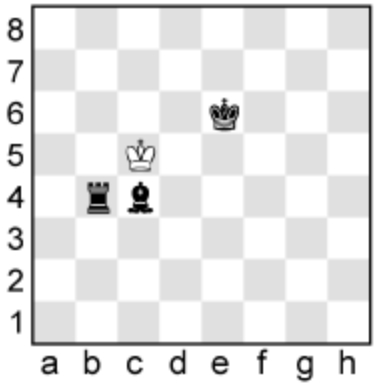
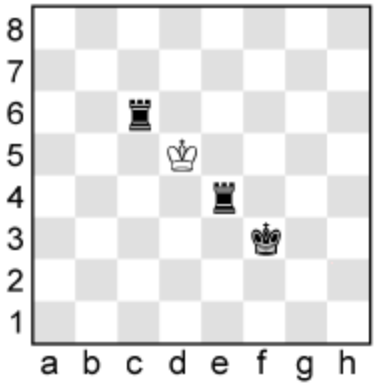

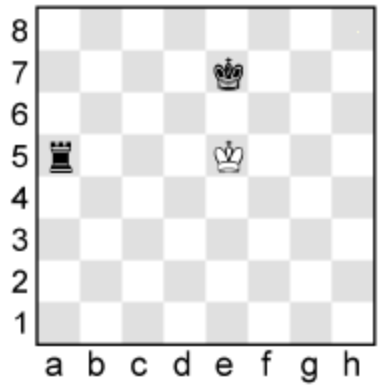

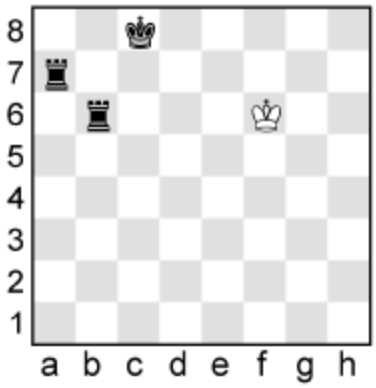

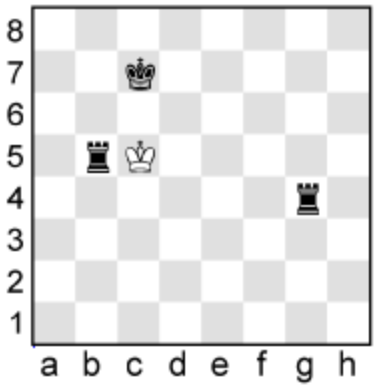

Auf welche Felder darf der weiße König ziehen?
Markiere sie mit einem Kreuz.

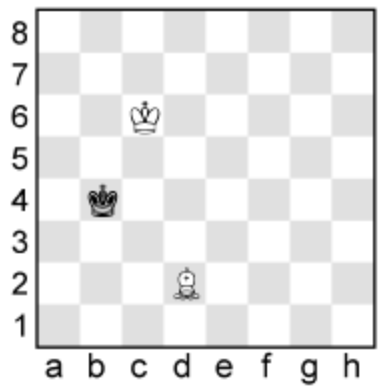

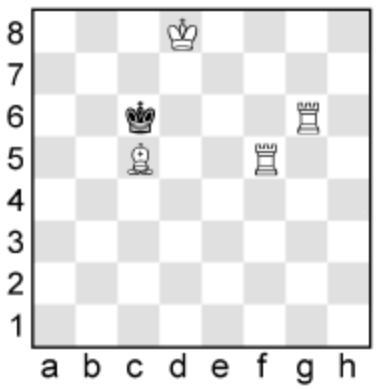

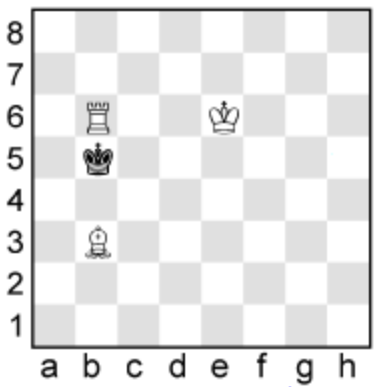

Der weiße König steht im Schach!
Auf welche Felder kann er noch ziehen?
Markiere sie mit einem Kreuz.

Der schwarze König steht im Schach!
Auf welche Felder kann er noch ziehen?
Markiere sie mit einem Kreuz.

Der Turm

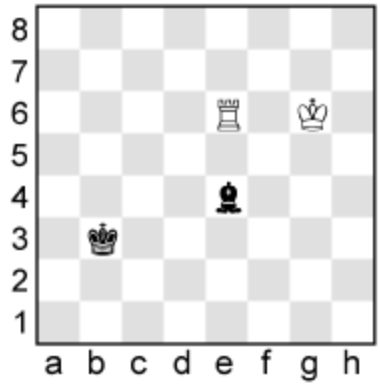
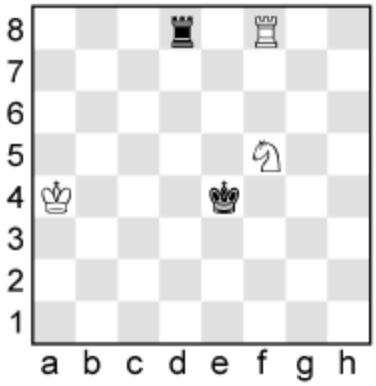
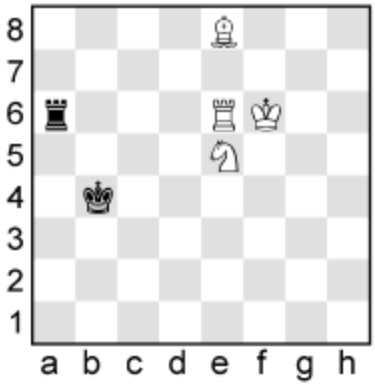

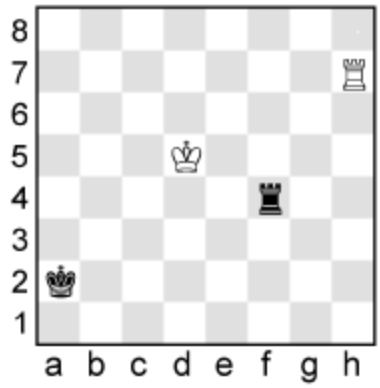

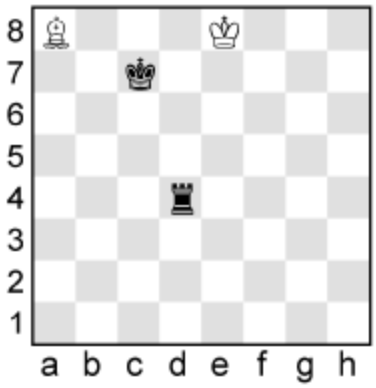

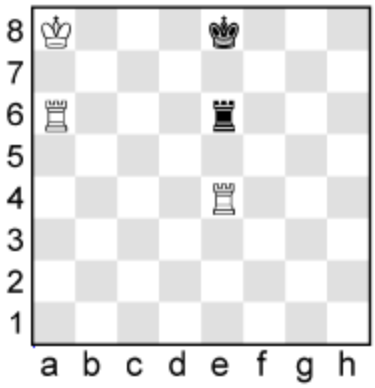

Auf welche Felder darf der weiße Turm ziehen?
Markiere sie mit einem Kreuz.

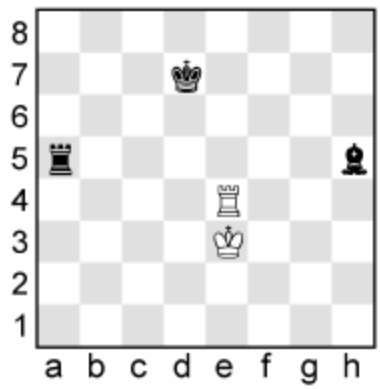

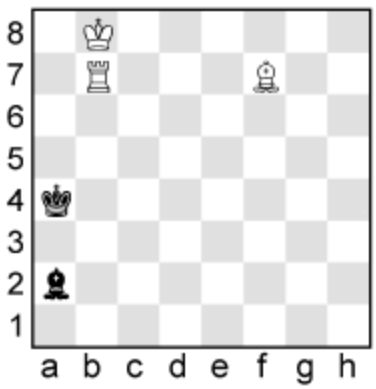

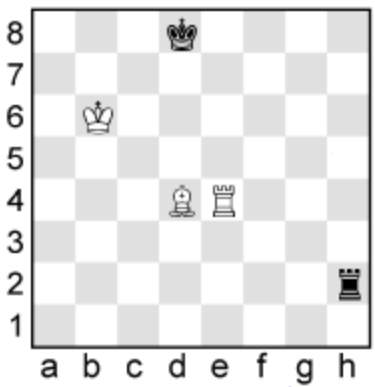

Auf welche Felder darf der schwarze Turm ziehen,
ohne daß er geschlagen werden kann?
Markiere sie mit einem Kreuz.

Auf welche Felder darf der weiße Turm ziehen,
ohne daß er geschlagen werden kann?
Markiere sie mit einem Kreuz.

Der Läufer

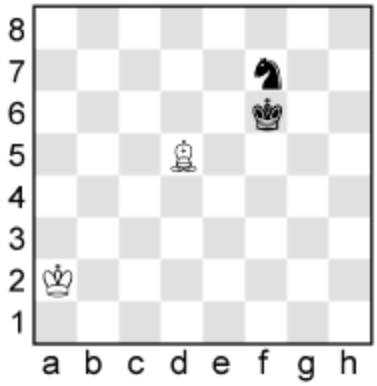
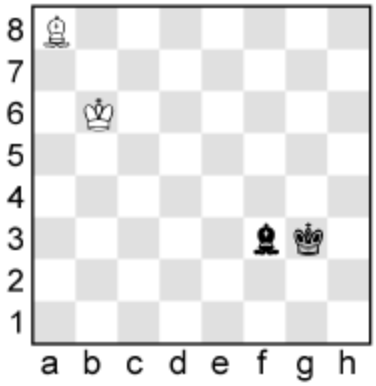
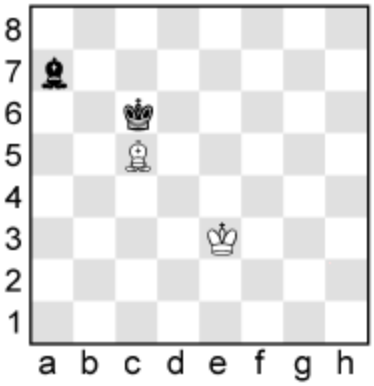

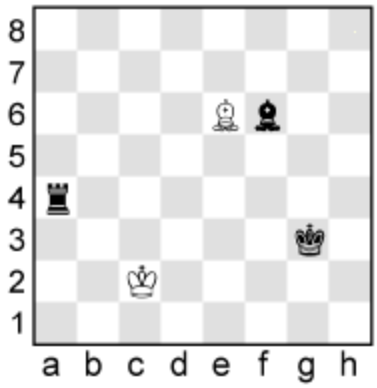

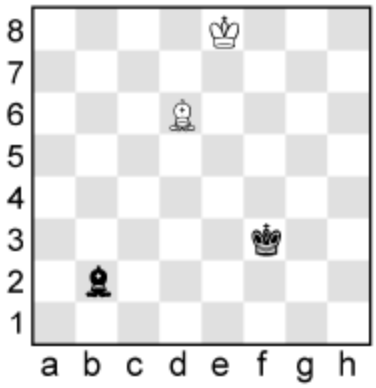

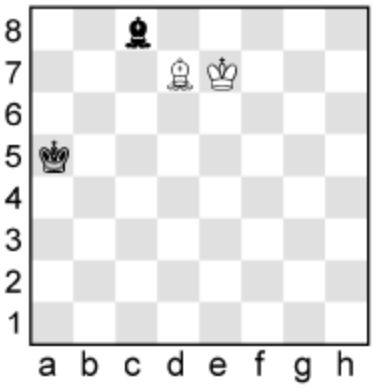

Auf welche Felder darf der weiße Läufer ziehen?
Markiere sie mit einem Kreuz.

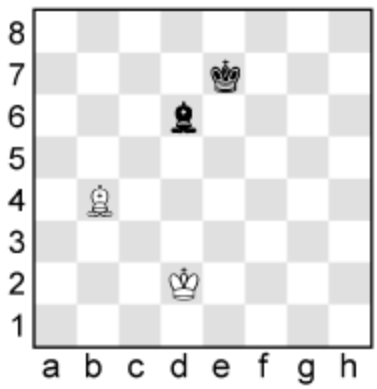

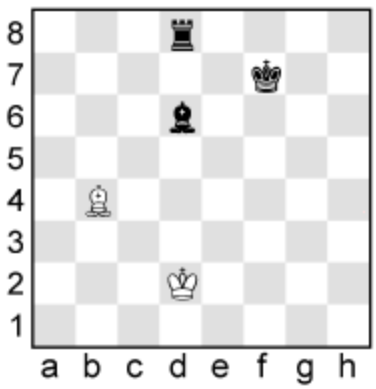

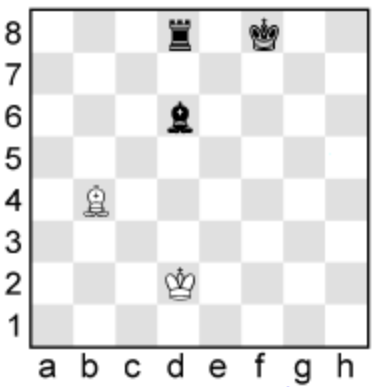

Auf welche Felder darf der weiße Läufer ziehen,
ohne daß er geschlagen werden kann?
Markiere sie mit einem Kreuz.

Auf welche Felder darf der schwarze Läufer ziehen,
ohne daß er geschlagen werden kann?
Markiere sie mit einem Kreuz.

Die Dame

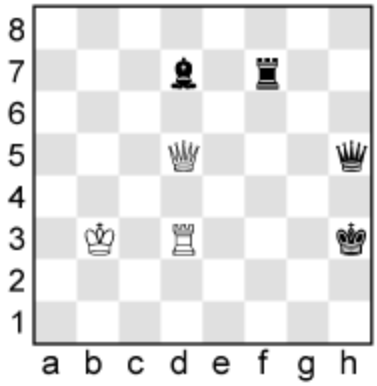
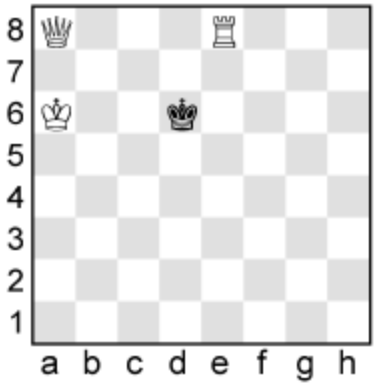
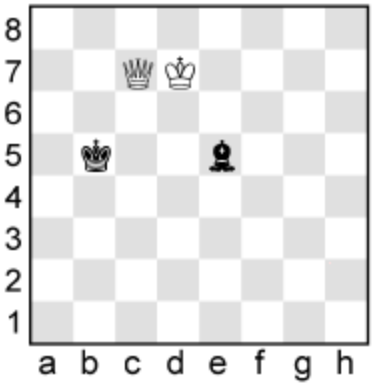

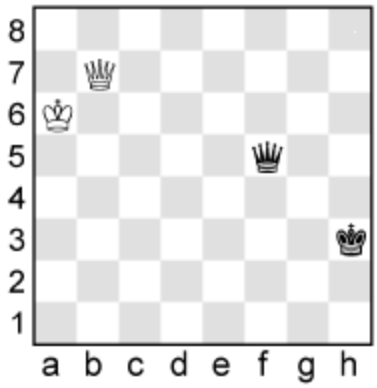

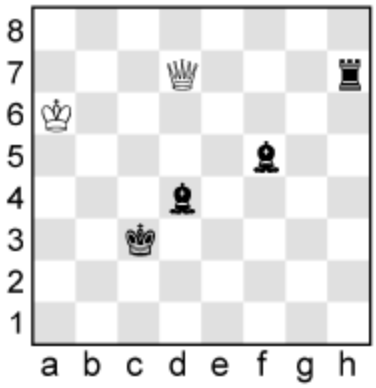

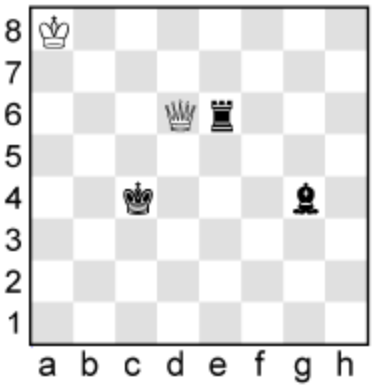

Auf welche Felder darf die weiße Dame ziehen?
Markiere sie mit einem Kreuz.

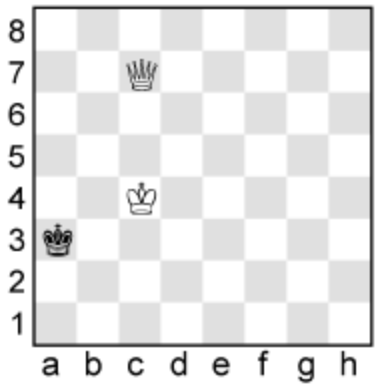

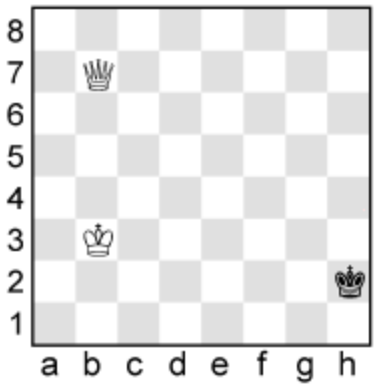

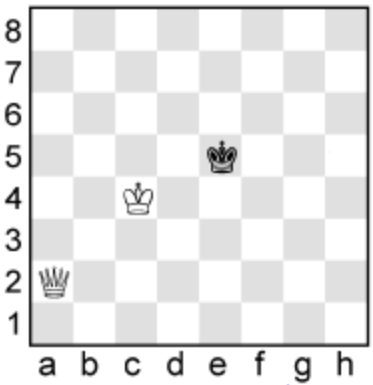

Markiere alle Felder,
auf die die weiße Dame ziehen kann und nicht bedroht ist,
mit einem Kreuz.

Mit welchen Zügen könnte die weiße Dame den schwarzen König angreifen?
Zeichne sie mit Pfeilen ein.

Der Springer

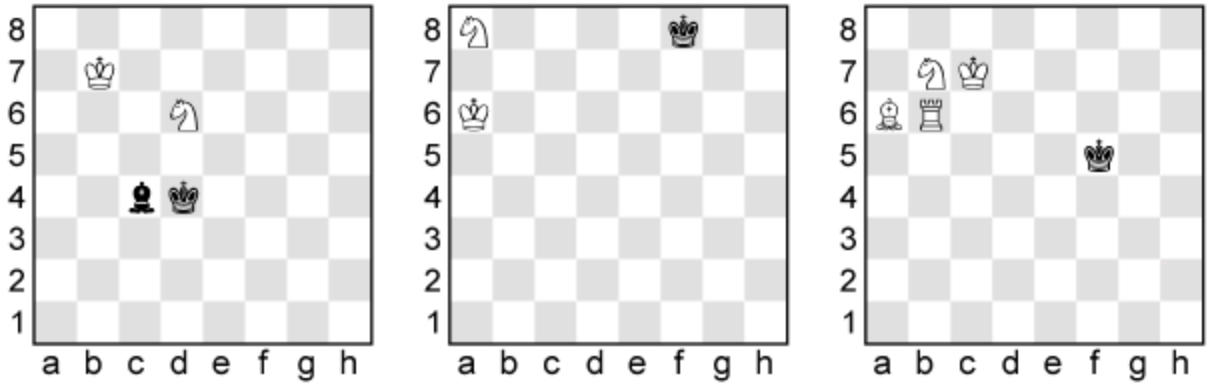

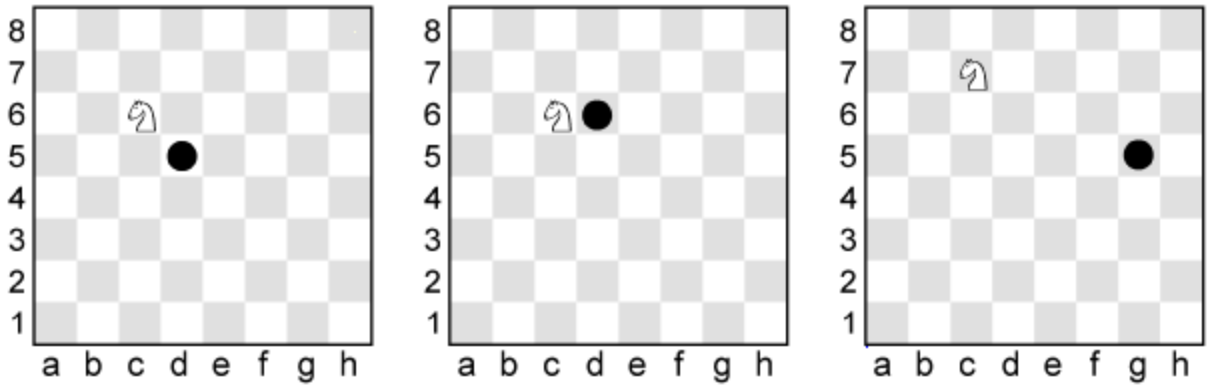

Auf welche Felder darf der weiße Springer ziehen?
Markiere sie mit einem Kreuz.

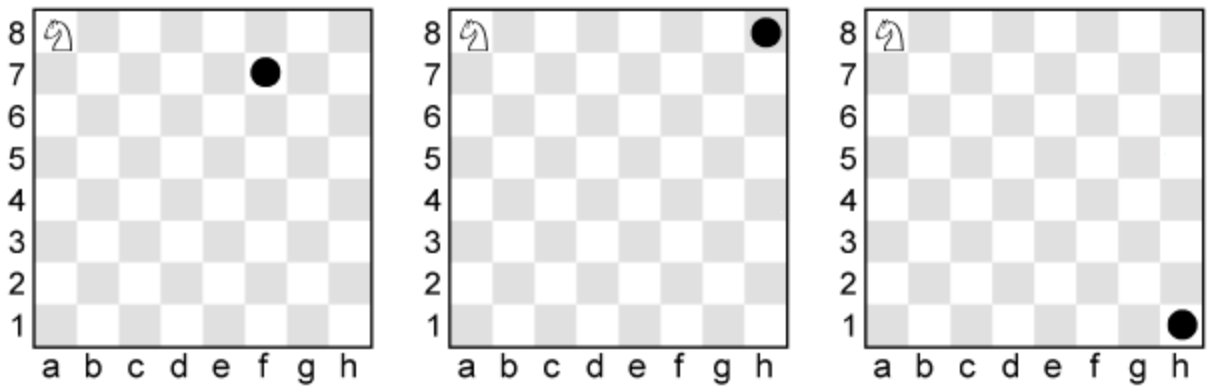

Der Springer möchte die mit einem Punkt markierten Felder erreichen.
Wie kommt er dorthin?
Zeichne seinen Weg ein.

Der Springer möchte die mit einem Punkt markierten Felder erreichen.
Wie kommt er dorthin?
Zeichne seinen Weg ein.

Der Bauer

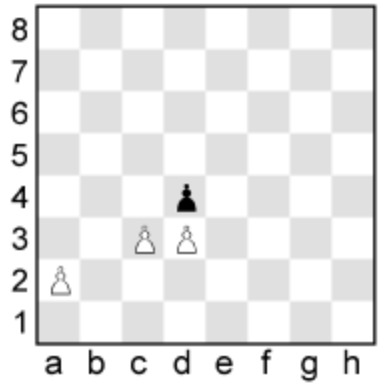
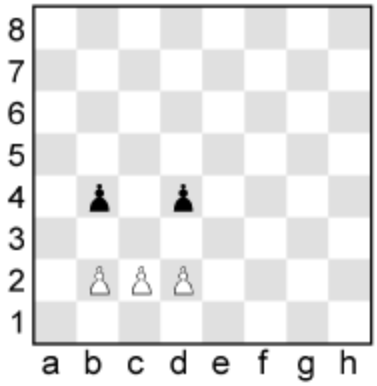
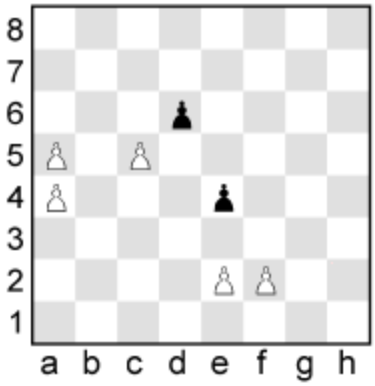

Zeichne alle möglichen weißen Bauernzüge mit Pfeilen ein.

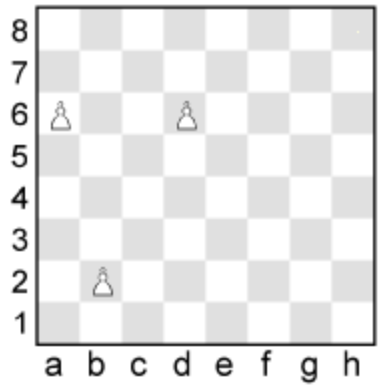
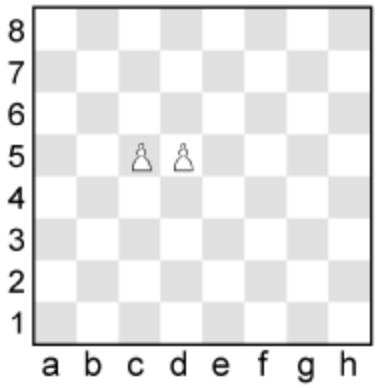
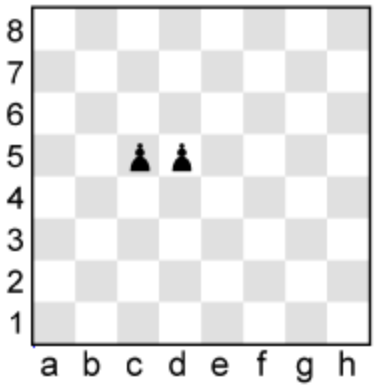

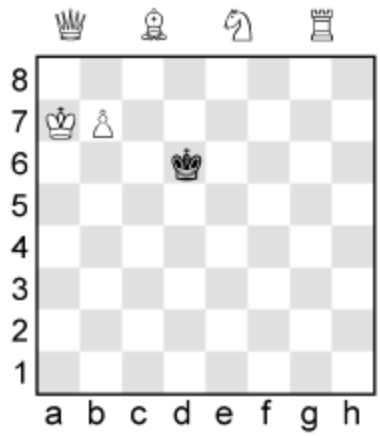

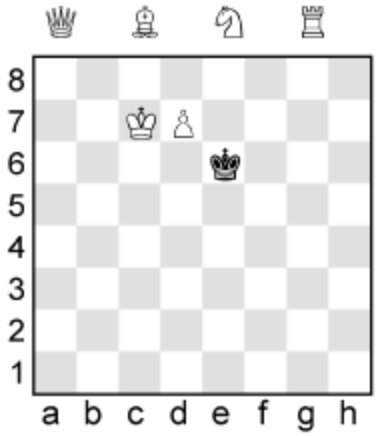

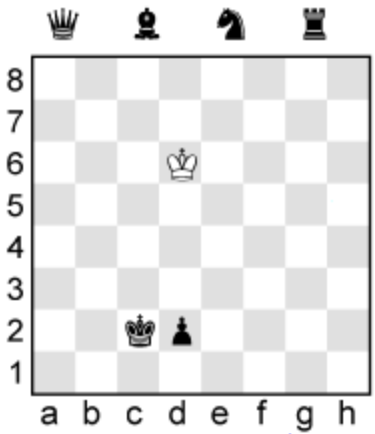

Welche Felder haben die Bauern bedroht?
Kreuze sie an.

Mit welcher Figur kannst du schachbieten, wenn du den Bauern umwandelst?
Umkreise die entsprechenden Figuren.

Schach!

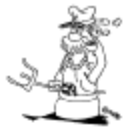

Zeichne alle Züge, mit denen Weiß schachgeben kann, mit Pfeilen ein.

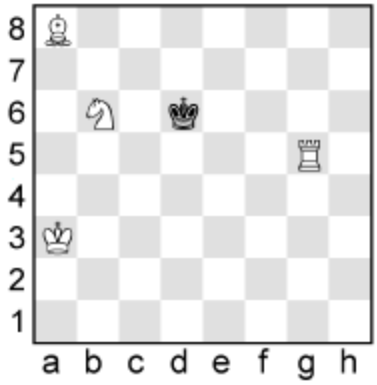

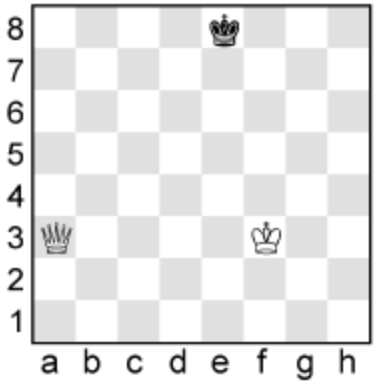

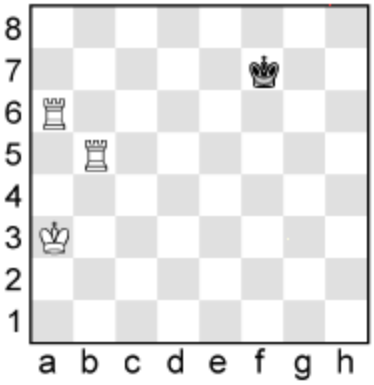

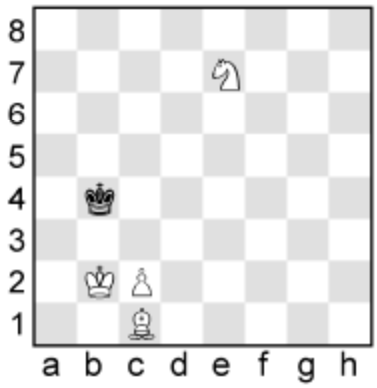

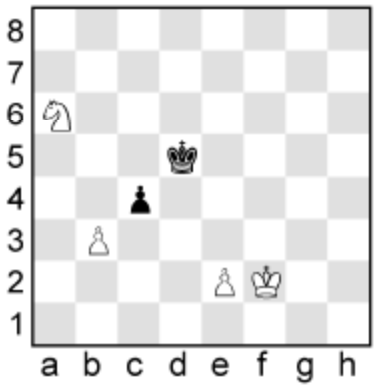

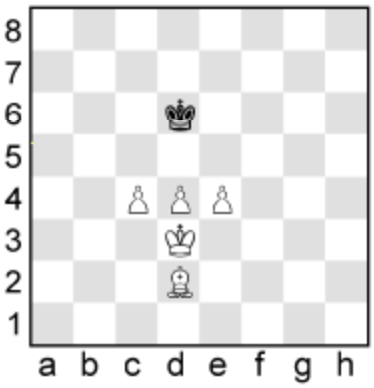

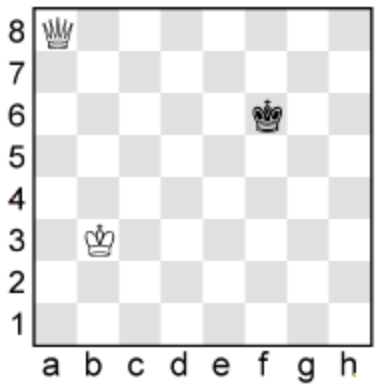

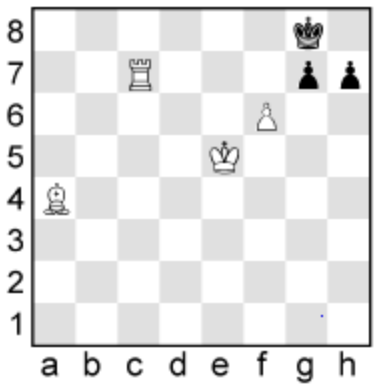

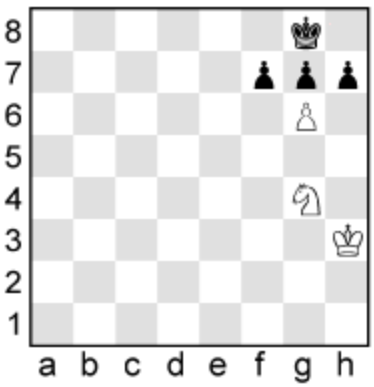

Schach!

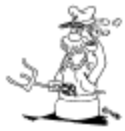

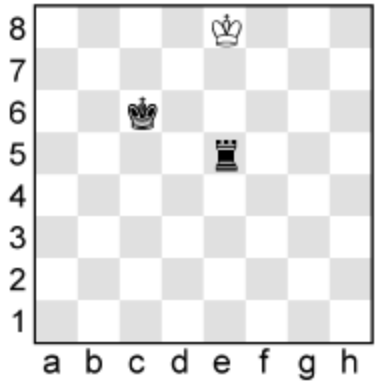

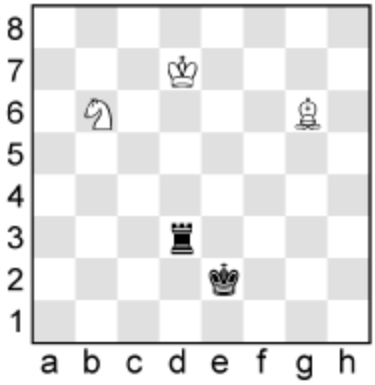

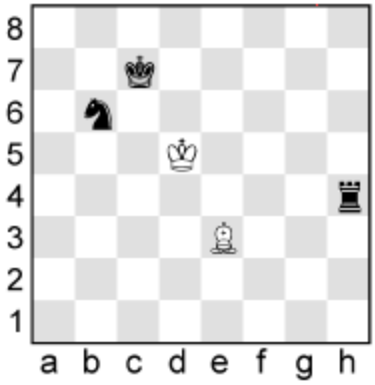

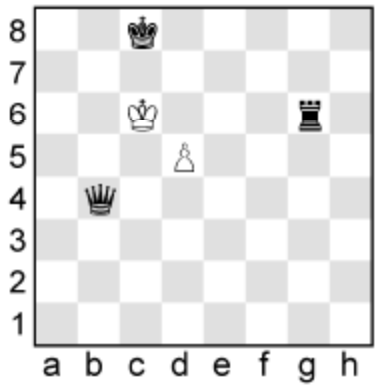

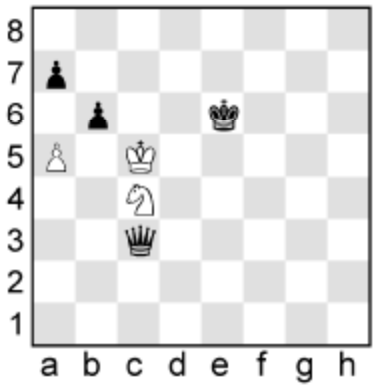

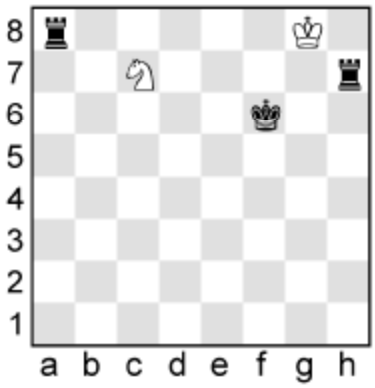

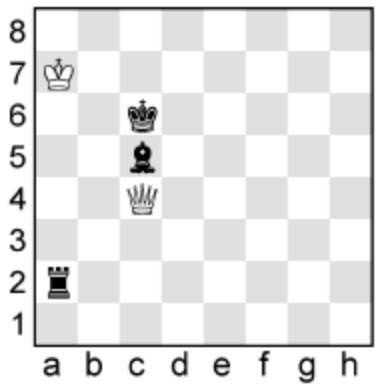

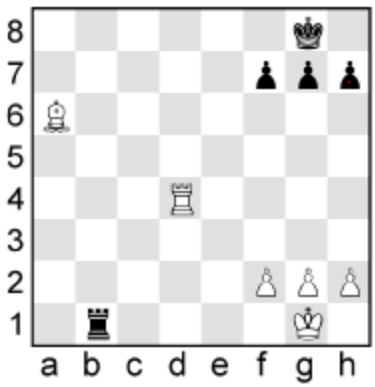

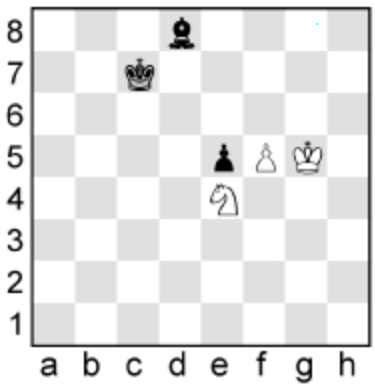

Weiß steht im Schach!
Zeichne mit Pfeilen alle Züge ein,
mit denen er das Schach beantworten kann.

Fehlersuche

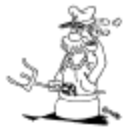

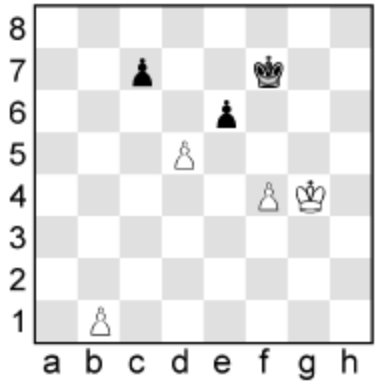

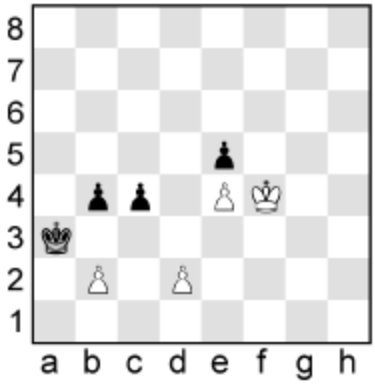

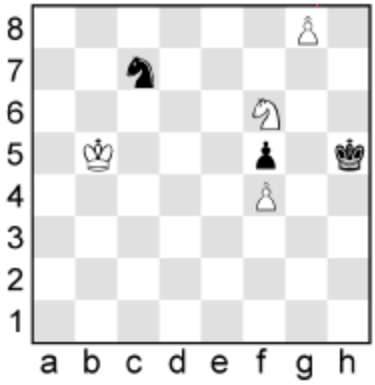

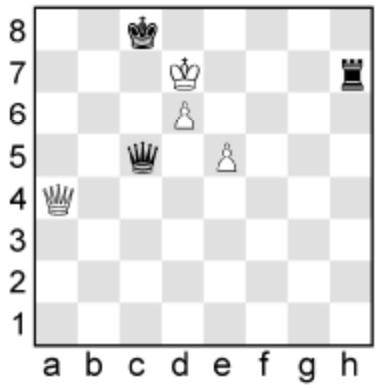

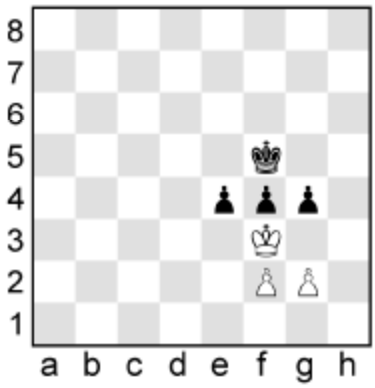

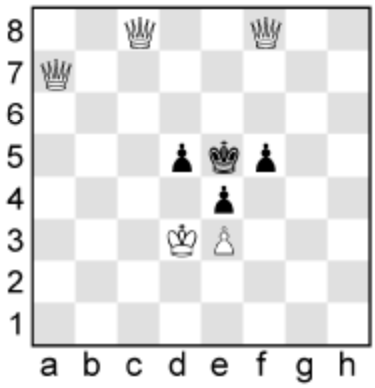

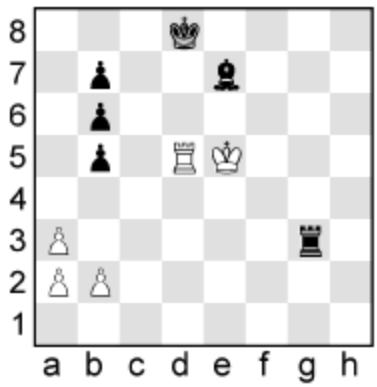

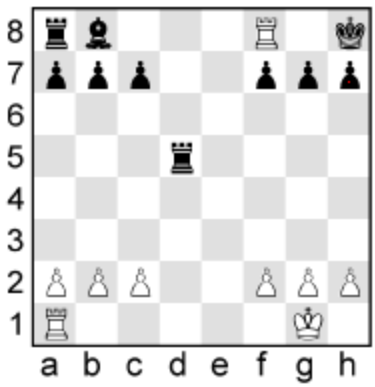

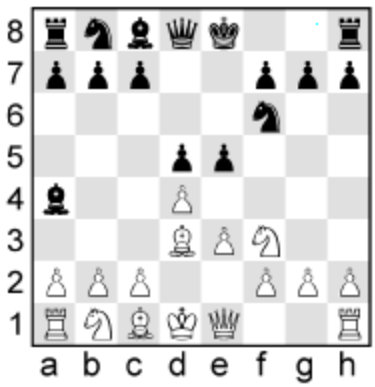

Hier wurden die Regeln mißachtet.
Die folgenden Stellungen sind unmöglich.
Finde die Fehler und markiere sie.

Die Rochade

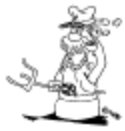

kurze Rochade

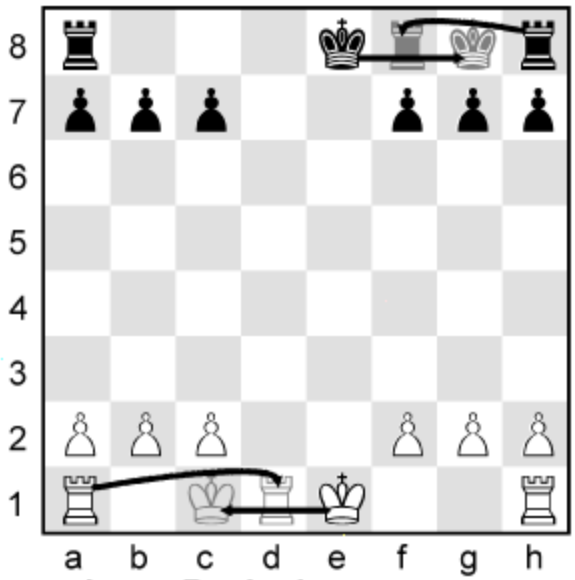

lange Rochade

Die Rochade ist ein wichtiger Zug. Mit der Rochade baut man dem König seine Burg und bringt ihn in Sicherheit.

Die Rochade ist der einzige Zug, bei dem man zwei Figuren gleichzeitig bewegt.

Bei der Rochade geht der König zwei Schritte auf den Turm zu und der Turm "springt" über den König neben ihn.

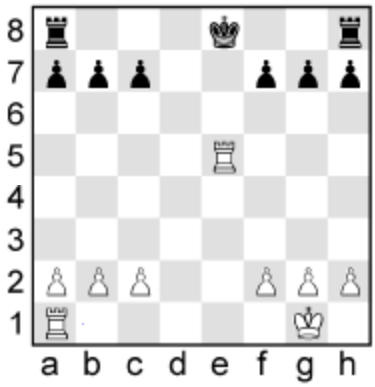

Man darf nicht rochieren, wenn man im Schach steht!

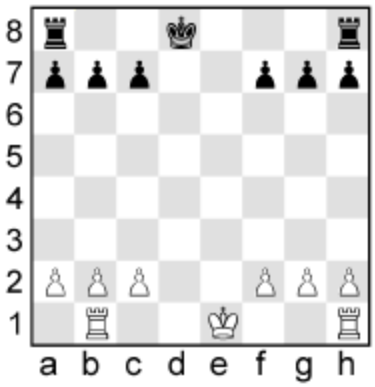

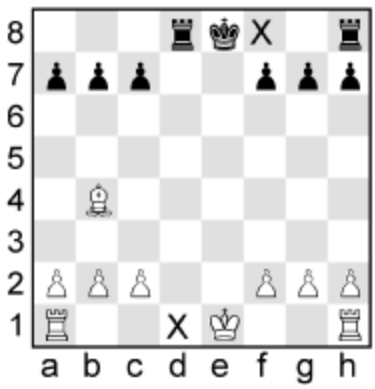

Wenn Turm oder König sich schon mal bewegt haben, dürfen sie nicht mehr zur Rochade benutzt werden. Das gilt auch, wenn sie auf ihr Startfeld zurückkehren.

Der König darf sich bei der Rochade nicht über ein bedrohtes Feld bewegen!

Die Rochade

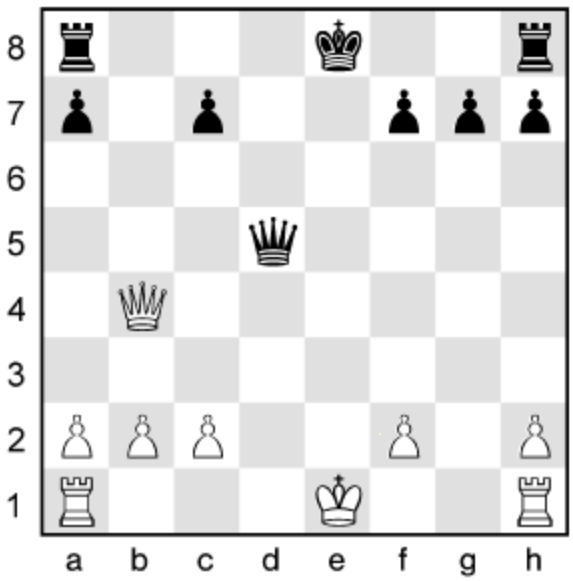

Welche Rochade darf Schwarz machen?
("kurz", "lang", "beide" oder "keine")

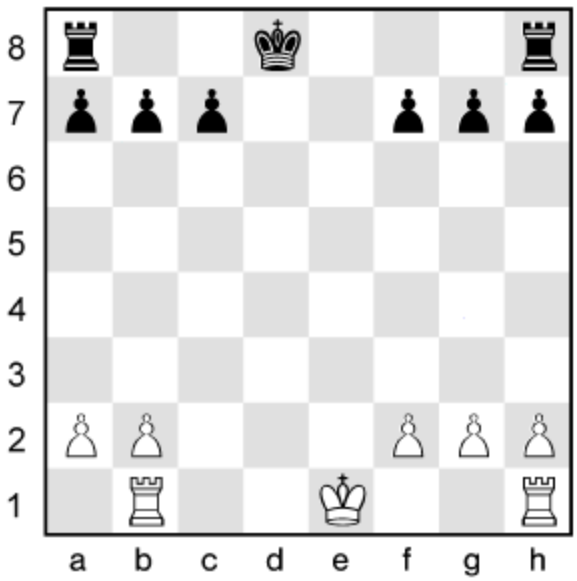

Welche Rochade darf Weiß machen?

Welche Rochade darf Schwarz machen?

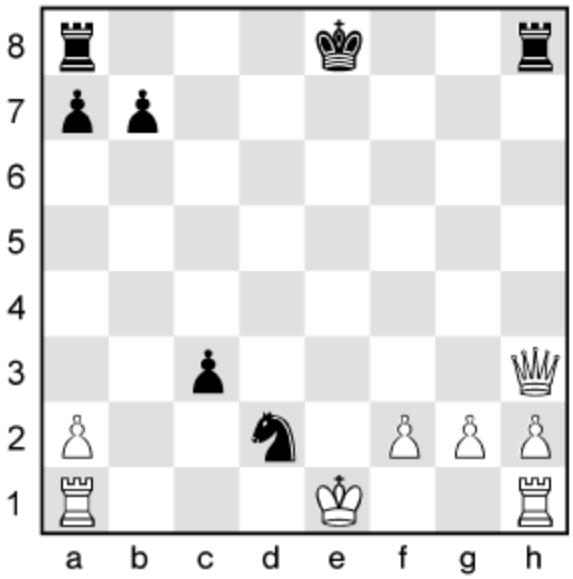

Welche Rochade darf Weiß machen?

Welche Rochade darf Schwarz machen?

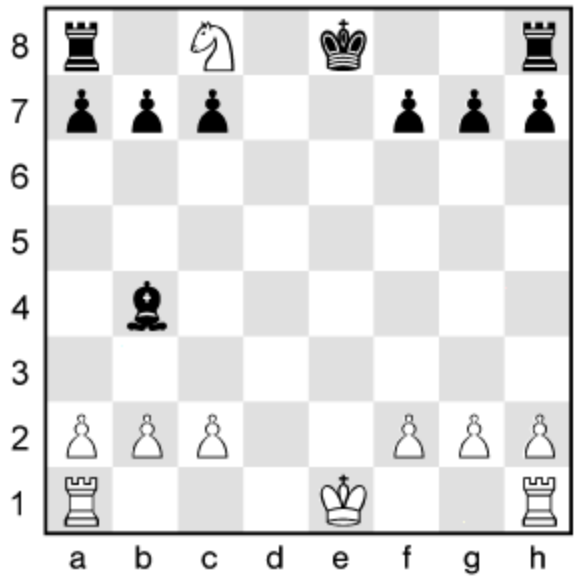

Welche Rochade darf Weiß machen?

Welche Rochade darf Schwarz machen?

Welche Rochade darf Weiß machen?

Matt!

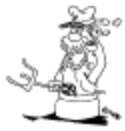

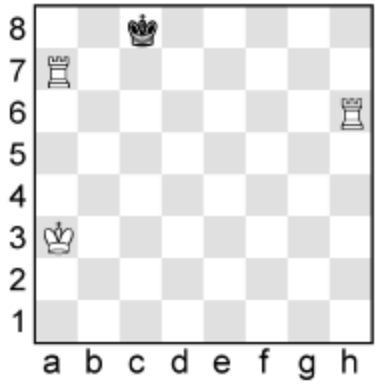

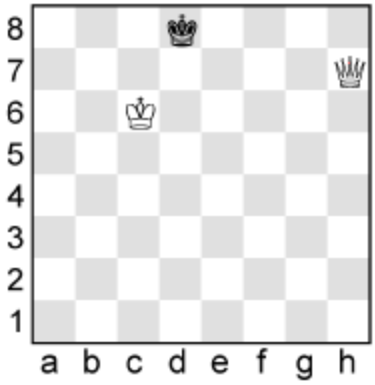

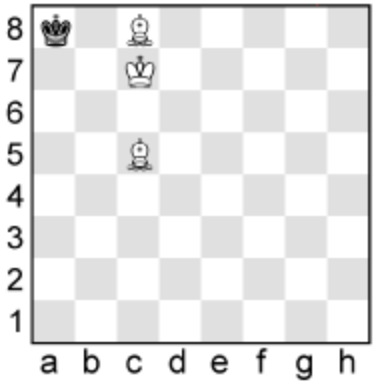

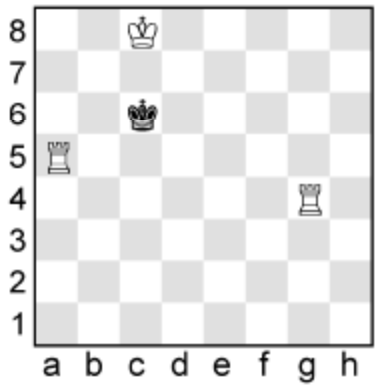

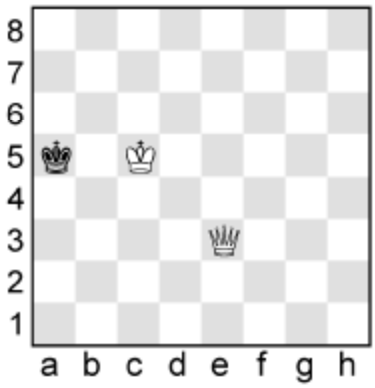

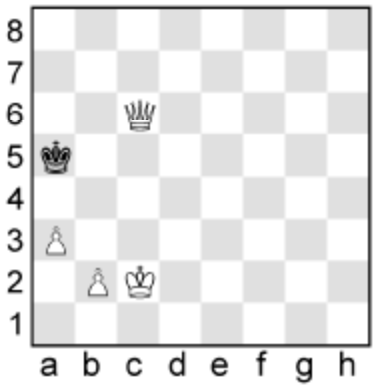

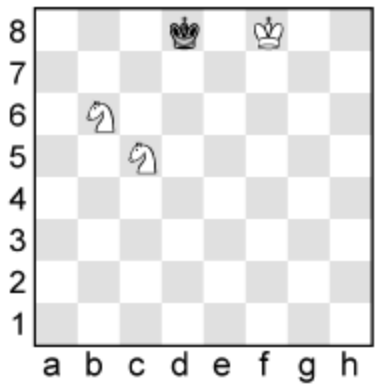

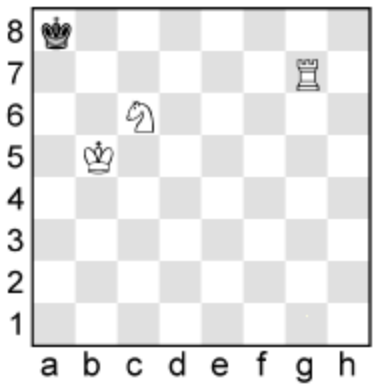

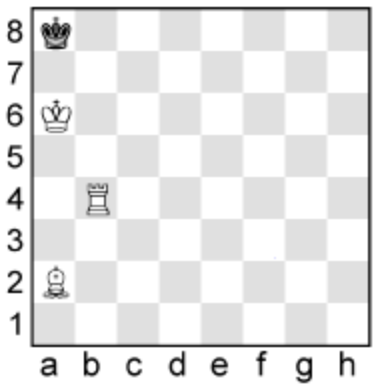

In den folgenden Stellungen setzt Weiß in einem Zug matt.
Finde den Zug und zeichne ihn mit einem Pfeil ein.

Matt!

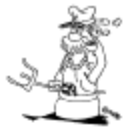

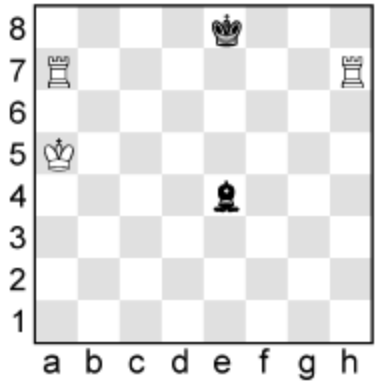

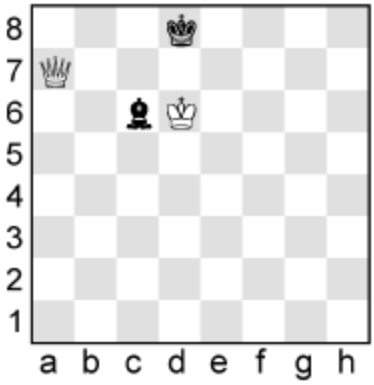

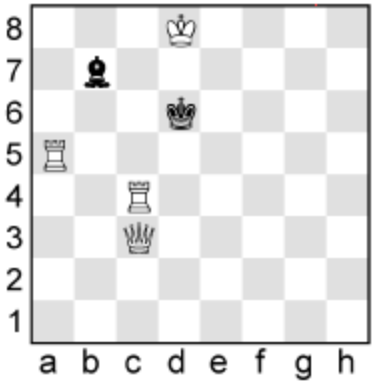

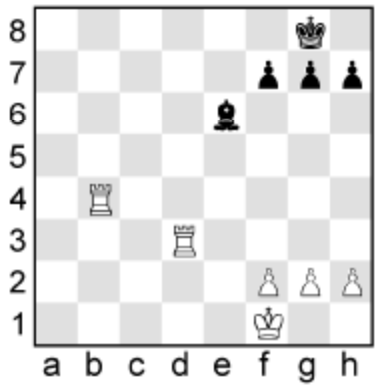

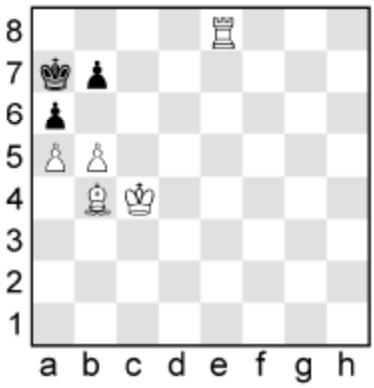

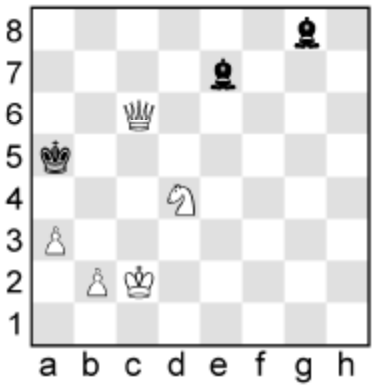

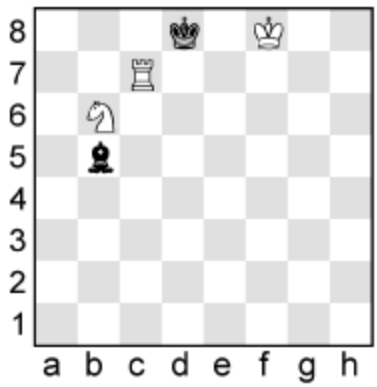

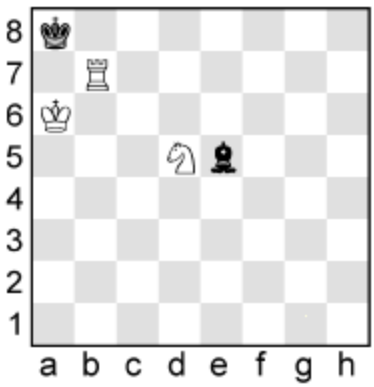

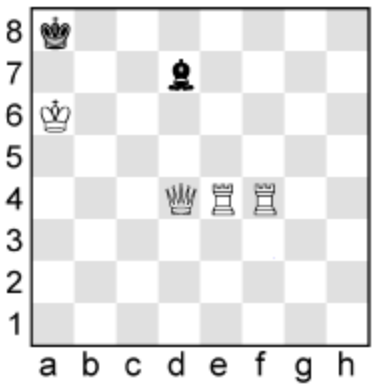

In den folgenden Stellungen setzt Weiß in einem Zug matt.
Finde den Zug und zeichne ihn mit einem Pfeil ein.

Patt!

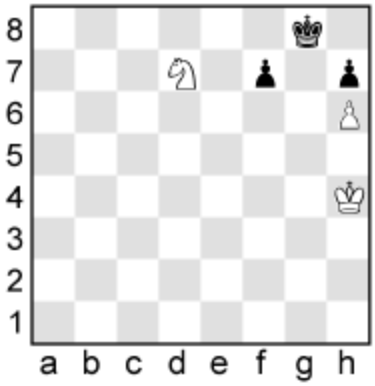
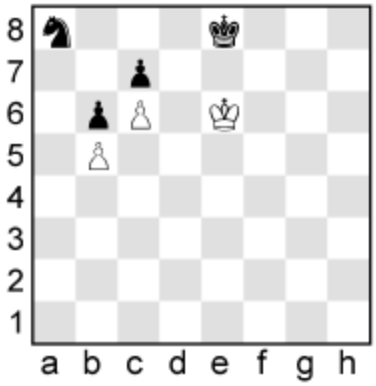
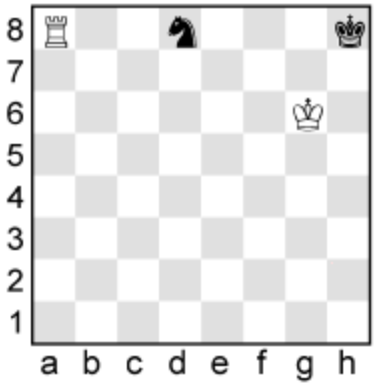

Zeichne mit Pfeilen alle Züge ein, die Schwarz noch machen kann.

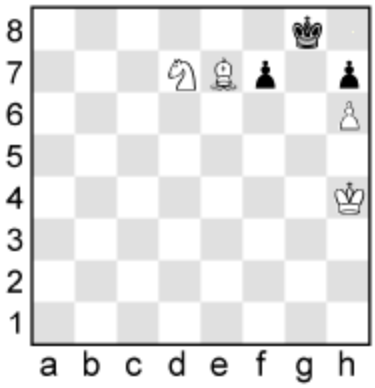
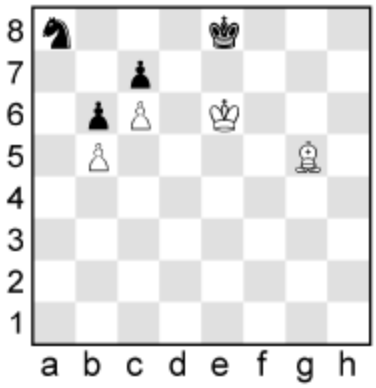
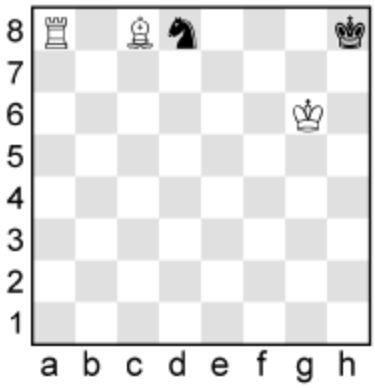

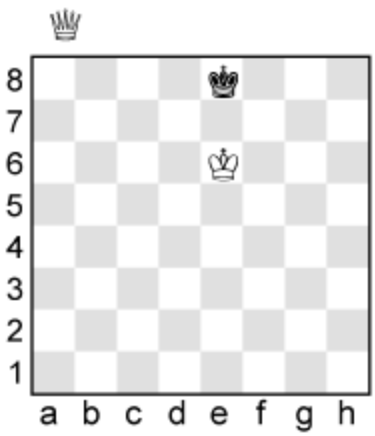

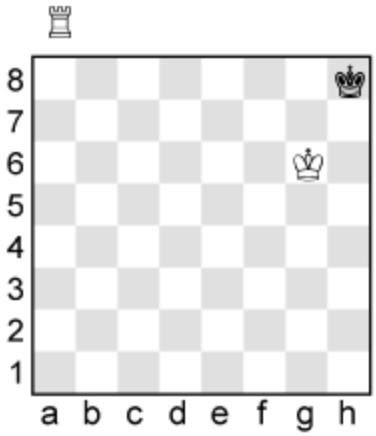

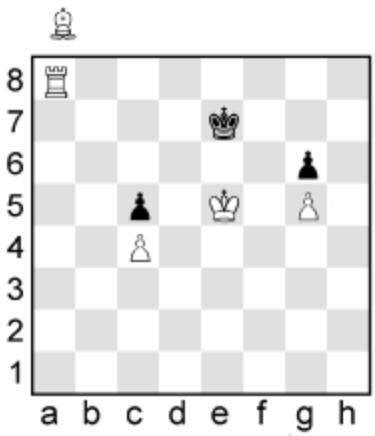

Auf welches Feld müsste der weiße Läufer ziehen, damit Schwarz patt ist?
Markiere es mit einem Kreuz.

Auf welchem Feld müsste man die obere Figur einsetzen,
damit Schwarz Patt ist?
Markiere es mit einem Kreuz.

En Passant

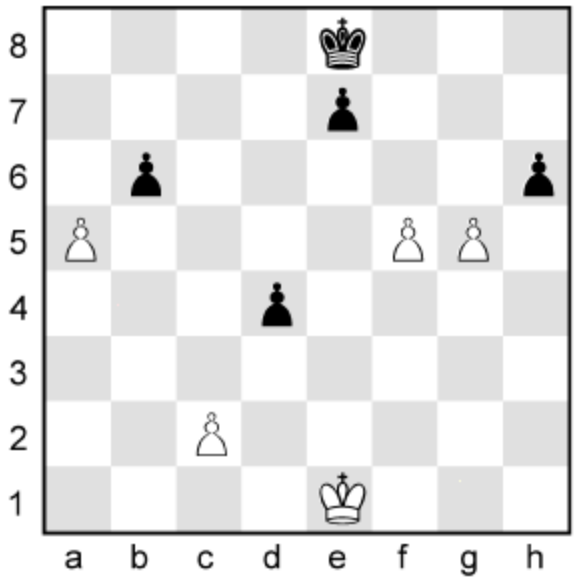

Beantworte die Fragen mit Ja oder Nein.

1) Weiß zieht den Bauern von a5 nach a6. Kann Schwarz en passant schlagen?

2) Schwarz zieht den Bauern von e7 nach e5. Kann Weiß en passant schlagen?

3) Schwarz zieht den Bauern von b6 nach b5. Kann Weiß en passant schlagen?

4) Weiß zieht den Bauern von c2 nach c4. Kann Schwarz en passant schlagen?

5) Schwarz zieht den Bauern von h6 nach h5. Kann Weiß en passant schlagen?

6) Weiß zieht den Bauern von g5 nach g6. Kann Schwarz en passant schlagen?

WEIßT DU ES?

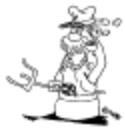

Kreuze die richtige Antwort an.

1) Wie heißen acht Felder, die auf dem Schachbrett nebeneinander liegen?
   a) Linie
   b) Reihe
   c) Diagonale

2) Wie nennt man Läufer und Springer?
   a) Leichtfiguren
   b) Schwerfiguren
   c) Halbschwerfiguren

3) Welcher Stein kann immer nur ein Feld weit ziehen?
   a) Bauer
   b) König
   c) Läufer

4) Welcher Stein kann nur diagonal ziehen?
   a) König
   b) Läufer
   c) Springer

Zu den folgenden Fragen mußt du eine Antwort schreiben.

5) Wieviel Züge benötigt ein Bauer aus der Grundstellung, bis er sich verwandeln kann?

_____

6) Welche Steine müssen immer mindestens ein Feld Abstand halten?

_____

7) Wieviele Felder kann ein Springer höchstens bedrohen?

_____

8) Wieviele Felder kann ein Läufer höchstens bedrohen?

_____

9) Wie heißt die Mitte des Schachbretts?

_____

10) Wie nennt man die oberste und unterste Reihe des Schachbretts?

_____

11) Welche Figuren sind Schwerfiguren?

_____

12) Wieviele Damen kann man besitzen?

_____

13) Welche Figur kann nur das halbe Brett betreten?

_____

ÜBUNGSPLAN

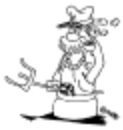

Übungen	Datum	Prüfer
Schachbrett	_____	_____
♔ König	_____	_____
♖ Turm	_____	_____
♗ Läufer	_____	_____
♕ Dame	_____	_____
♘ Springer	_____	_____
♙ Bauer	_____	_____
Schach!	_____	_____
Matt!	_____	_____
Rochade	_____	_____
Patt	_____	_____
En Passant	_____	_____

_____ hat das Bauerndiplom am _____ mit ___ von 100 möglichen Punkten bestanden und beherrscht die Schachregeln.

_____

© Goldschmidt/Sohrabi

Kontakt:Christian Goldschmidt, Balsterstr.77, 44309 Dortmund
Tel.: 0231- 2009265, christian.goldschmidt@t-online.de